上进试卷 高考利剑
班级_____ 姓名_____ 准考证号_____ 考场号_____ 座位号_____
密封线内不要答题

绝密★启用前

江西省2023届新高三入学摸底考试

政　治

命题：上进教育研究院　　审题：宜春中学

注意事项：

1. 答卷前，考生务必将自己的姓名、准考证号等填写在答题卡和试卷指定位置上。
2. 回答选择题时，选出每小题答案后，用铅笔把答题卡上对应题目的答案标号涂黑。如需改动，用橡皮擦干净后，再选涂其他答案标号。回答非选择题时，将答案写在答题卡上。写在本试卷上无效。
3. 考试结束后，将本试卷和答题卡一并交回。

一、选择题：本题共25小题，每小题2分，共50分。在每小题给出的四个选项中，只有一项是符合题目要求的。

1. 2022年7月12日，中国人民银行发行中国书法艺术（行书）金银纪念币一套，其中8克金质纪念币为纯金精制币，成色99.9%，面额100元，最大发行量10000枚，为中华人民共和国法定货币。对这枚纪念币的理解正确的是

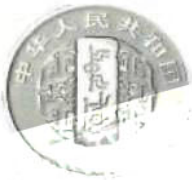

8克圆形精制金质纪念币正面图案

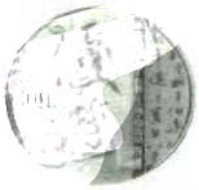

8克圆形精制金质纪念币背面图案

A. 该币与其他货币一样须用于商品交换　　B. 市场实际购买力与100元纸币是一样的

C. 100元面值体现所含的8克黄金价值　　D. 因纪念币的属性可作为投资理财的选择

2.

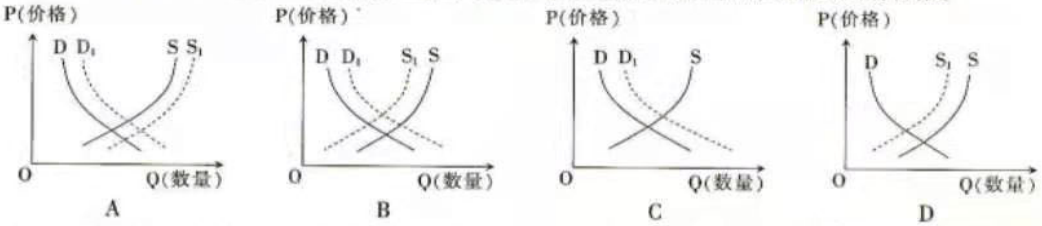

2022年以来，国际大米价格连续5个月攀升，达到12个月的高点。业内人士认为，国际大米价格上涨受到小麦等关联品种价格传导的带动。据测算，在其他因素不变的情况下，小麦价格每上涨1%，会带动大米价格上涨0.2%左右。小麦价格上涨带动大米价格上涨的结果，用图像表示正确的是

3.《北京市关于鼓励汽车更新换代消费的方案》提出，2022年6月1日0时至2022年12月31日24时期间，报废或转出新能源小客车、报废或转出使用1—6年其他乘用车的，每车可享8000元补贴；报废或转出6年（含）以上其他乘用车的，可享1万元补贴。北京市的做法

①是通过需求侧发力为汽车产业发展提供动力的举措

②表明直接生产过程在社会再生产过程中起决定作用

③说明勤俭节约的观念应该与经济社会的发展相适应

④有助于促进国内经济大循环，推动经济高质量发展

A. ①②　　B. ①④　　C. ②③　　D. ③④

4. 江西省财政厅、民政厅联合发出通知，按照6月份发放标准，于2022年7月15日前为低保对象、特困人员、孤儿及事实无人抚养儿童增发一次性生活补贴。江西省增发困难群众生活补贴

①说明实现社会公平离不开第三次分配的作用
②表明政府在促进社会公平方面发挥重要作用
③有利于让一切创造社会财富的源泉充分涌流
④体现了财政保障和提高人民生活水平的作用

A. ①③　　B. ①④　　C. ②③　　D. ②④

5. 受新冠肺炎疫情持续、国际动荡加剧的影响，2022年以来我国面临较大经济压力，为此我国做出了适当应对。数据显示，2022年上半年，全国一般公共预算收入按自然口径计算下降10.2%，一般公共预算支出比上年同期增长5.9%。结合对数据的解读，下列说法正确的是

①我国用扩张性财政政策应对经济下行压力
②我国调整国民收入分配，做到藏富于民
③为了弥补财政赤字有可能扩大国债的规模
④我国应该通过增加税收减轻财政的压力

A. ①②　　B. ①③　　C. ②④　　D. ③④

6. 新东方创始人俞敏洪认为，现在做电商直播的网红、主播，都需要一定的培训。未来新东方可能会创办电商学院，让中国主播的整体水平提高到更高的层次。材料表明

①劳动者素质对于行业的发展有着重要的影响
②市场在社会再生产中的基础作用越来越突出
③企业应该根据市场的变化制定新的经营战略
④在市场的作用下更多的人盲目进入电商直播

A. ①③　　B. ①④　　C. ②③　　D. ②④

7.《重庆市提振工业经济运行若干政策措施》从提振重点产业、实施稳链工程、优化发展环境等方面，推出26条政策措施，其中企业开展数字化车间等项目建设，给予单个项目最高1000万元补助。重庆市采取上述政策措施

①坚持了创新发展理念，有利于推动经济稳定发展
②符合开放发展理念，有利于实现内外循环相互促进
③做到了多谋民生之利，营造勤劳创业的社会氛围
④有利于发展实体经济，夯实现代化经济体系的基础

A. ①②　　B. ②③　　C. ①④　　D. ③④

8. 党的十八大以来，我国外汇市场韧性不断增强，成功应对了多轮外部冲击，人民币汇率在合理均衡水平上保持基本稳定。人民币汇率能够保持基本稳定的可能原因是

①我国经济持续稳定发展，夯实了外汇市场平稳运行的基础
②随着我国金融市场更加开放，外汇市场上外币流入量增加
③外资对持有人民币资产有良好预期，助力人民币汇率稳定
④加入世界贸易组织后，给我国最惠国待遇的国家越来越多

A. ①③　　B. ①④　　C. ②③　　D. ②④

9. 2022年7月1日，吉安市召开夏季治安打击整治"百日行动"动员部署会议，要求以"敏感敏锐、落实落细、争先争优"的精气神，统筹推进夏季治安打击整治"百日行动"，以维护社会持续安全稳定的新业绩、党和人民满意的新形象，迎接党的二十大胜利召开。会议之所以提出上述要求，主要是因为

①人民是国家的主人，国家机关必须维护人民的利益
②坚持国家的专政职能，才能维护国家的长治久安
③中国共产党没有特殊利益，始终坚持人民利益至上
④打击违法犯罪，能实现维护政府权威的根本目标

A. ①②　　B. ①④　　C. ②③　　D. ③④

10. 2022 年 7 月至 12 月，江西省教育厅会同有关部门联合开展 2022 年度校外培训机构抽查工作，不定期对各地校外培训进行明查暗访，整治违规培训和其他“隐形”“变异”培训等问题。对存在问题的地方、部门，将进行必要的处罚。据此，下列评价正确的是

①教育部门深入推进服务型政府建设
②政府部门坚持求真务实的工作作风
③部门联合开展工作有利于强化权力
④通过内部监督有利于改进政府工作

A. ①③　　B. ①④　　C. ②③　　D. ②④

11. 2022 年 6 月 28 日，全国人大常委会长江保护法执法检查组召开第一次全体会议，部署对长江流域 19 个省（区、市）落实长江保护法情况开展执法检查，长江流域内各省（区、市）人大常委会同步对本行政区域内长江保护法的实施情况进行检查。这反映出

①我国用法治的力量保护长江流域的生态安全
②人民代表大会制度实行民主集中制的原则
③落实长江保护法需要法律监督机关尽职工作
④地方人大常委会也是全国人大的执行机关

A. ①②　　B. ①③　　C. ②④　　D. ③④

12. 2022 年 6 月 23 日，民革吉林省委会调研组就 2022 人参产业高质量发展大会筹备工作进行调研。举办 2022 人参产业高质量发展大会，是贯彻落实习近平总书记视察吉林重要讲话重要指示精神的具体实践，民主党派开展调研活动，有利于充分发挥民主党派资源优势，为推动人参产业高质量发展贡献智慧和力量。这表明

①我国的各民主党派接受中国共产党的领导
②中国共产党与各民主党派政治联盟更加牢固
③政协在推进国家治理体系建设中发挥作用
④我国政党制度能把各政党团结起来共同奋斗

A. ①③　　B. ①④　　C. ②③　　D. ②④

13. 2022 年 7 月 15 日，习近平总书记在新疆考察时提出，要培养一支精通马克思主义宗教观、熟悉宗教工作、善于做信教群众工作的党政干部队伍，培养一支政治上靠得住、宗教上有造诣、品德上能服众、关键时起作用的宗教界代表人士队伍，培养一支思想政治坚定、坚持马克思主义宗教观、学风优良、善于创新的宗教学研究队伍。下列符合习近平总书记要求的是

①宗教干部尊重信教群众的宗教信仰，依法管理宗教事务
②宗教团体负责人认真学习先进理论，坚定马克思主义信念
③宗教界人士坚持宗教中国化方向，坚定地维护国家利益
④宗教学界深入开展宗教学研究，引导信教群众接受无神论

A. ①②　　B. ③④　　C. ①③　　D. ②④

14. 香港回归 25 周年之际，美国、英国等西方国家抹黑“一国两制”实践，我国外交部发言人对此表示，个别西方国家对“一国两制”在港实践说三道四，对纯属中国内政的香港事务指手画脚，中方对此坚决反对和强烈谴责。发言人的表态是基于

①作为主权国家，我国享有内政不受他国干涉的权利
②推行单极化不利于世界的和平与稳定，最终必将失败
③维护国际政治经济新秩序有利于我国树立国际形象
④维护主权、安全、发展利益是我国外交政策基本目标

A. ①③　　B. ①④　　C. ②③　　D. ②④

15. 我国是世界上第一个为保护土地而设立专门纪念日的国家。2022 年 6 月 25 日是第 32 个“全国土地日”，主题是“节约集约用地　严守耕地红线”，6 月 23 日至 6 月 29 日我国开展“全国土地日”主题宣传活动周活动。为了更好保护土地，国家开展“土地日”宣传活动，依据是

①文化作为精神力量会对社会发展产生积极影响

②文化对人的影响来自于各种形式的文化活动

③通过文化可以影响人们的认识活动和实践活动

④文化对提高人们的综合素质发挥重要的作用

A. ①②　　B. ①④　　C. ②③　　D. ③④

16. 2022 年 7 月 8 日，习近平总书记给中国国家博物馆老专家回信指出，文博工作者要坚持正确政治方向，坚定文化自信，深化学术研究，创新展览展示，推动文物活化利用，推进文明交流互鉴，守护好、传承好、展示好中华文明优秀成果，为建设社会主义文化强国不断作出新贡献。落实好习近平总书记的要求，文博工作者应该

①坚持社会主义核心价值体系，掌握意识形态工作领导权

②增强文化认同，充分展示中华文化源远流长和博大精深

③立足社会实践，不断创作人民大众喜闻乐见的文艺作品

④采用先进科学技术，推动中华优秀传统文化创造性转化

A. ①③　　B. ①④　　C. ②③　　D. ②④

17. 根据国务院批复的《赣州革命老区高质量发展示范区建设方案》，赣州革命老区加强红色资源保护利用，深入挖掘革命历史文化资源，传承红色基因，赓续红色血脉，在传承红色基因上发挥示范作用。加强红色资源保护利用，有助于

①让理想信念的明灯在人们心中闪亮

②推动时代精神转化为中华民族精神

③培养担当民族复兴大任的时代新人

④文化建设成为强基固本的基础工程

A. ①②　　B. ①③　　C. ②④　　D. ③④

18. 根据科学规划和技术规范，2022 年 6 月 22 日 10 时 8 分，我国在酒泉卫星发射中心使用快舟一号甲运载火箭，成功发射天行一号试验卫星，卫星顺利进入预定轨道，发射任务获得圆满成功。卫星顺利进入预定轨道

①充分说明发挥主观能动性就能取得实践成功

②是广大航天工作者认识并利用规律的结果

③是思维与存在具有同一性的又一次具体验证

④丰富了绝对运动与相对静止相统一的形式

A. ①③　　B. ①④　　C. ②③　　D. ②④

19. VV116 是由中国科学家研发的口服小分子抗新冠病毒药物，在体外活性实验中表现出对包括奥密克戎在内的多个新冠病毒变异株的较强抑制作用。临床试验表明，VV116 在健康受试者中表现出良好的安全性、耐受性与药物代谢动力学特征。这表明

①人们对事物的认识必须经过实践的检验

②人们对事物的科学认识不是一蹴而就的

③人们只有在实践中获得的认识才是真理

④要让认识成为真理就要接受实践的检验

A. ①②　　B. ③④　　C. ①③　　D. ②④

20.

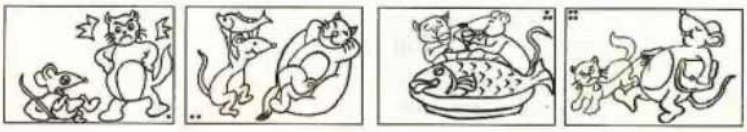

漫画往往具有深刻寓意，给人哲学启示。下列漫画给我们的哲学启示是

①人为事物联系会对人生产生不利影响　　②在个人发展中要克服不利联系的影响
③要充分认识内因才是事物发展的关键　　④要用系统优化的方法处理不同的联系
A. ①③　　B. ②④　　C. ①④　　D. ②③

21. 世界经济论坛总裁博尔格·布伦德指出："中国为世界经济增长作出巨大贡献，中国经济稳定增长对全球复苏具有重要意义。"随着总量持续攀升，我国经济占世界经济的比重不断提高，我国经济成为世界经济的"稳定器"。我国经济增长对世界经济的影响说明
①做事情要使整体功能大于部分功能之和　　②部分的功能对整体的功能有着重要影响
③量变对实现事物的发展发挥着重要作用　　④量变的结果就是实现人们所需要的质变
A. ①②　　B. ③④　　C. ①④　　D. ②③

22. 2022 年 7 月 20 日，北京正式开启国内首个无人化出行服务商业化试点，投入 30 辆主驾无人车辆，开展常态化收费服务，标志着国内无人化出行服务从载人示范迈入商业化试点阶段。进行无人化出行服务试点的哲学依据是
①认识事物要从认识矛盾的普遍性开始　　②矛盾普遍性通过特殊性才能体现出来
③通过创新才能推动社会生产力的发展　　④人民群众是推动历史前进的决定力量
A. ①③　　B. ②③　　C. ①④　　D. ②④

23. 习近平总书记指出，我们创造性地把马克思主义民族理论同中国民族问题具体实际相结合，确立了以民族平等、民族团结、民族区域自治、各民族共同繁荣发展为主要内容的民族理论和民族政策，各民族在社会主义制度下实现了真正意义上的平等团结进步。我国民族工作的成功说明
①社会历史是人们有自觉意识和目的性的活动的结果
②上层建筑由经济基础所决定，并服务于经济基础
③先进社会意识促进社会存在的发展，推动社会进步
④人类通过各种实践活动不断解决社会的基本矛盾
A. ①③　　B. ①④　　C. ②③　　D. ②④

24. 2022 年 6 月 21 日，教育部召开新闻发布会，教育部教育督导局负责人表示，随着县域义务教育基本均衡发展目标的全面实现，我国义务教育工作的重心已由"基本均衡"转到"优质均衡"上来。我国转移义务教育工作的重心
①表明价值观是人们对事物价值形成的根本观点
②表明价值判断和价值选择具有社会历史性特征
③做到在尊重客观规律基础上作出正确价值选择
④告诉我们要有明确的价值判断和价值选择标准
A. ①②　　B. ①④　　C. ②③　　D. ③④

25. "家住路尽头，屋在边境旁；放牧为巡边，种田是站岗。"这是"七一勋章"获得者魏德友守边生活的真实写照。50 多年来，他在新疆毗邻边境线的无人区巡边放牧，总里程达 20 多万公里，相当于绕赤道 5 圈，是边境线上的"活界碑"。魏德友的感人事迹告诉我们
①艰苦条件对于实现人生价值有决定性意义　　②通常能力卓越更有可能创造出卓越的人生
③人生的真正价值在于对社会的责任和贡献　　④实现人生价值要投身于为人民服务的实践
A. ①②　　B. ①④　　C. ②③　　D. ③④

二、非选择题：本题共4小题，共50分。

26. 阅读材料，完成下列要求。（14分）

2022年6月28日，国家发改委负责人在新闻发布会上表示，十年来，我国发挥新型举国体制优势，打造国家战略科技力量，强化企业创新主体地位，抓重大、抓尖端、抓基本，不断优化创新创业创造生态，科技创新事业发生历史性、整体性、格局性重大变化，高技术产业规模实现了翻番，我国全球创新指数排名从十年前的第34位提升到现在的第12位，成功进入创新型国家行列。创新和高技术发展领域取得了高技术产业体量更大、高技术产品质量更优、高技术产业基础更牢、创新创业创造活力更强等4个方面的巨大成就。

结合材料和经济生活知识，分析我国科技创新事业取得发展的原因和对我国参与国际竞争的意义。（14分）

27. 阅读材料，完成下列要求。（12分）

历史经验一再表明，没有健全的制度，权力没有关进制度的笼子里，腐败现象就控制不住。

推动形成不断完备的制度体系、严格有效的监督体系，才能让防治腐败有章可循、有法可依，让胆敢腐败者无机可乘。在中共中央政治局就一体推进不敢腐、不能腐、不想腐进行第四十次集体学习时，习近平总书记系统总结了我们党在反腐败斗争中积累的重要经验，其中一个重要方面就是扎紧防治腐败的制度笼子，形成一整套比较完善的党内法规体系和反腐败法律体系，增强制度刚性，防止"破窗效应"，贯通执纪执法，强化综合效能，确保各项法规制度落地生根。

结合材料和政治生活知识，说明我国如何推进"不敢腐、不能腐、不想腐"。（12分）

28. 阅读材料，完成下列要求。（10分）

在全球发展高层对话会上，我国宣布一份包含32项务实举措的成果清单，其中包括"举办全球重要农业文化遗产大会，发起农耕文明保护倡议"。2022年7月17—19日，全球重要农业文化遗产大会在浙江省举行，国家主席习近平向大会致贺信。

习近平主席强调，人类在历史长河中创造了璀璨的农耕文明，保护农业文化遗产是人类共同的责任。中国坚持在发掘中保护、在利用中传承，不断推进农业文化遗产保护实践。中方愿同国际社会一道，加强农业文化遗产保护，进一步挖掘其经济、社会、文化、生态、科技等方面价值，助力落实联合国2030年可持续发展议程，消除饥饿、实现粮食安全，促进可持续农业。

我国举办全球重要农业文化遗产大会，有利于促进联合国2030年可持续发展议程的落实。结合材料和文化生活知识对此加以说明。（10分）

29. 阅读材料，完成下列要求。（14分）

党的十八大以来，江西广大干部群众深入学习贯彻习近平生态文明思想，紧紧围绕打造美丽中国"江西样板"目标，扎实推进国家生态文明试验区建设，江西的生态环境质量持续改善。

有了好生态，如何吃上"生态饭"？江西建立完善生态产品价值转化机制，推动生态产业化和产业生态化。在资溪县，生态资源所有权、经营权都可以作为抵押，创新的森林赎买抵押贷款、林权收益权质押贷款，把生态资源变成真金白银的资产，通过资产投入撬动社会资本，丰富壮大了绿色产业。

（1）运用生产力与生产关系的辩证关系原理并结合材料，说明该省推进国家生态文明试验区建设举措的合理性。（8分）

（2）结合材料，就该省进一步推进国家生态文明试验区建设，提出三条哲学方法论建议。（6分）

高考冲刺卷 密封线内不要答题 上海地区卷

官方微信公众号：zizzsw 咨询热线：010-5601 9830
官方网站：www.zizzs.com 微信客服：zizzs2018

关于我们

自主选拔在线是致力于提供新高考生涯规划、强基计划、综合评价、三位一体、学科竞赛等政策资讯的升学服务平台。总部坐落于北京，旗下拥有网站（**网址：www.zizzs.com**）和微信公众平台等媒体矩阵，用户群体涵盖全国90%以上的重点中学师生及家长，在全国新高考、自主选拔领域首屈一指。

如需第一时间获取相关资讯及备考指南，请关注**自主选拔在线**官方微信号：**zizzsw**。

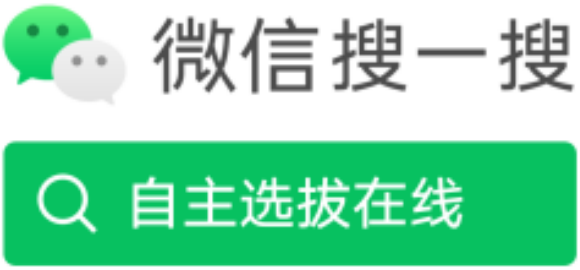