# 2022—2023 学年高中毕业班阶段性测试(六)

# 文科综合

**一、选择题:本题共 35 小题,每小题 4 分,共 140 分。在每小题给出的四个选项中,只有一项是符合题目要求的。**

山东省棉纺工业起步于1904 年,是建国后山东省迅速发展起来的传统支柱产业,产品远销国内外。2011 年 11 月,山东某企业与新疆喀什地区麦盖提县签约落户麦盖提县工业园,标志着山东棉纺企业转移新疆工程正式启动。麦盖提县棉纺工业起步于本世纪初,近年来棉纺工业发展迅速。据此完成 1 ~3 题。

1. 近年来,山东省棉纺企业纷纷转移到新疆的主要原因是

A. 棉花原料短缺　　B. 市场竞争加剧

C. 生产成本上升　　D. 仓储物流拥挤

2. 近年来,麦盖提县棉纺工业发展迅速,得益于该县棉花

A. 采摘时间较早　　B. 高产优质廉价

C. 品种多种多样　　D. 种植耗水较少

3. 麦盖提县工业园吸引山东省棉纺企业迁入,主要是由于该县

A. 政府大力支持　　B. 距交通干线近　　C. 棉布消费量大　　D. 加工技术先进

第 22

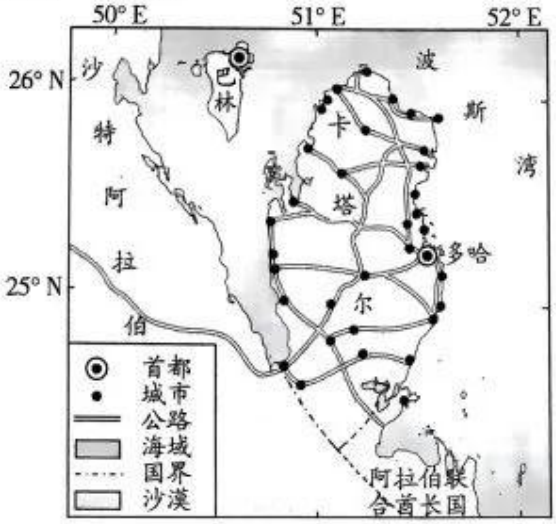

图 1

届世界杯足球赛于当地时间 2022 年11 月至 12 月在卡塔尔举行,此次大赛是有史以来花费最多的一届世界杯,其举办极大地推动了卡塔尔的基础设施建设。图 1 示意卡塔尔地理位置。据此完成 4 ~6 题。

4. 本届世界杯足球赛赛场多建在卡塔尔沿海城市的主要原因是
A. 淡水资源丰富　　B. 气候相对凉爽
C. 地势平坦　　D. 农副产品充足

5. 卡塔尔国内公路多东西横跨半岛，其主要目的是
A. 降低建设成本　　B. 加快人口迁移
C. 便于观光游览　　D. 提高运输效率

6. 卡塔尔承办本届世界杯足球赛有利于
A. 提升工业化水平　　B. 改善农业投资环境
C. 刺激旅游业发展　　D. 扩大对外劳务输出

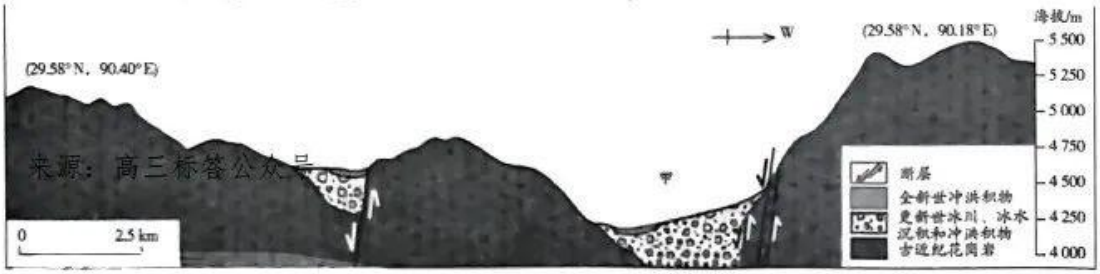

古近纪（距今6 500万年—距今2 330万年）是青藏高原开始隆起的时期，同时也是中国西部规模较大的山前拗陷和东部沉积中心形成的时期。图2为青藏高原某地区地质剖面示意图。据此完成7～9题。

来源：高三标答公众号
图2

7. 图中甲地地质构造形成的主要原因是
A. 冰川侵蚀　　B. 流水堆积　　C. 断层错位移动　　D. 岩层弯曲凹陷

8. 甲地沉积物可反映出该地区
A. 全新世气候温暖湿润
B. 更新世整个时期都被大冰川所覆盖
C. 更新世始终寒冷干燥
D. 全新世冲洪积物形成早于古近纪花岗岩

9. 图示地区地表岩石以古近纪花岗岩为主，说明古近纪该地区
A. 以流水沉积作用为主　　B. 以地壳沉降为主
C. 断层形成早于花岗岩　　D. 岩浆活动频繁

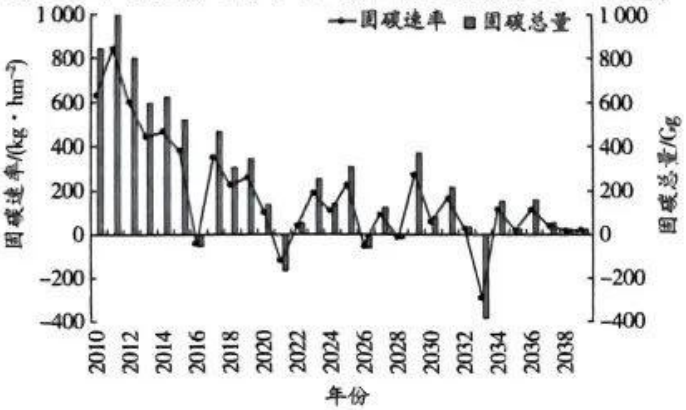

图3

土壤有机碳作为全球碳库中最为活跃的部分，其微小变化将会导致大气中二氧化碳浓度发生剧烈改变，进而影响全球气候变化。据推算，2010—2039年福建省耕地土壤有机碳的变化趋势与前30年基本一致，也整体呈弱的碳汇作用。图3示意2010—2039年福建省耕地土壤年均固碳速率和总量分布（含预测）。据此完成10～11题。

10. 2010—2039 年福建省耕地土壤固碳速率和总量均呈下降趋势，其主要原因可能是
A. 土壤保温功能达到最高水平　　B. 土壤固碳水平达到饱和状态
C. 土壤水分蒸发和吸收达到平衡　　D. 植被根系下伸达到最大限度

11. 福建省前后 30 年耕地土壤有机碳变化均呈弱的碳汇状态，说明目前福建省
A. 农村劳动力剩余　　B. 农业机械化水平高
C. 农民素质较高　　D. 农业管理方式较合理

12. 2022 年冬季，由于天然气供应不稳定且价格飙升，为了节省取暖费顺利过冬，欧洲许多家庭转向柴火和木屑取暖，使即将成为文化符号的土耳其传统火炉脱销，欧洲民众还大量采购毛毯等物资，中国电热毯风靡欧洲，热水袋也成欧洲“过冬神器”。这说明
①商品价格变动会调节生产要素的投入
②需求弹性小的商品价格上涨对生活影响较大
③消费多元化可缓解商品价格上涨压力
④一种商品价格上涨会导致其替代品需求增加
A. ①②　　B. ①③　　C. ②④　　D. ③④

13. 为落实稳经济一揽子政策措施，巩固经济回稳向上基础，中国人民银行决定于 2022 年 12 月5 日降低金融机构存款准备金率 0.25 个百分点（不含已执行 5% 存款准备金率的金融机构）。本次下调后，金融机构加权平均存款准备金率约为 7.8%。这一举措
①有利于降低商业银行资金成本，提高银行放贷意愿
②意在扩大市场上人民币供给，保持人民币币值稳定
③利于保持流动性合理充裕，促进综合融资成本下降
④能够直接降低企业的信贷成本，提高企业经济效益
A. ①③　　B. ①④　　C. ②③　　D. ②④

14.

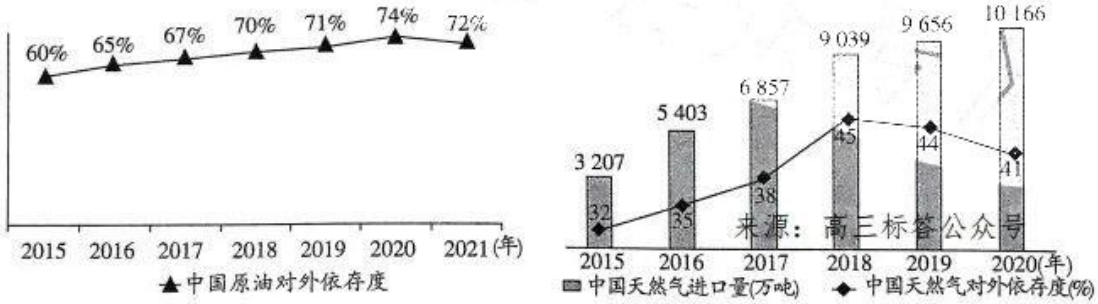

图 4 为我国石油和天然气对外依存度走势图。

来源：高三标答公众号
图 4

下列选项中对图示信息描述正确的有
①我国经济发展面临的能源束缚较大，能源风险较高
②国家应加强能源战略储备，提高能源安全保障能力
③我国应减少石油天然气进口，大幅减少能源消费量
④我国能源消费结构优化，石油天然气成为主要能源
A. ①②　　B. ①④　　C. ②③　　D. ③④

15. 随着疫情防控措施调整优化，市场对抗原检测试剂、感冒药等医疗用品的需求激增，部分地方出现大量囤药和非理性抢购现象，线上线下部分物资出现短缺。一些商家借机哄抬价格，推出高价“防疫套装”，怂恿大家购买呼吸机、制氧机等设备。对此，卫健委等部门提醒消费者科学防疫、理性用药，市场监管部门对哄抬涉疫物资价格的行为加强执法力度。这说明




官方微信公众号：zizzsw　咨询热线：010-5601 9830
官方网站：www.zizzs.com　微信客服：zizzs2018

①疫情期间抗疫物资应该由政府来配置而不能由市场调节
②抗疫物资关系人民健康，政府要抑制抗疫物资价格上涨
③企业在追求利益过程中要遵守国家经济法规和市场规则
④市场调节有弱点和缺陷，经济活动需要政府引导和监管

A. ①②　　B. ①④　　C. ②③　　D. ③④

16. 近年来，广西壮族自治区贵港市以屯为治理微单元，成立党小组、户主（代）会、理事会“一组两会”，打造出屯级党组织引导户主会和理事会开展民主协商、促进居民自治的管理机制，有效延伸了基层党组织的新触角，打造了乡村产业振兴的新引擎。“一组两会”模式的成功在于

①使村民自治走上制度化规范化轨道　　②增强了群众参与治理的主人翁意识
③发挥了基层党组织的战斗堡垒作用　　④用理事会代替村委会激发治理效能

A. ①②　　B. ①④　　C. ②③　　D. ③④

17. 2023 年 2 月，石家庄市李先生通过国务院“互联网＋督查”平台反映：石家庄市动力机械厂二宿舍小区改造项目施工质量差，曾多次向当地政府部门反映，但有关问题迟迟未得到有效解决。国办督查室收到群众留言后，经初步核实，转河北省政府核查办理。可见，国务院“互联网＋督查”平台

①进一步提升了对政府工作的法律约束力
②有利于推动国家重大政策措施落地见效
③在信息化时代推进政府治理能力的提升
④可促进行政机关依法履职建设法治政府

A. ①②　　B. ①④　　C. ②③　　D. ③④

18. 2022 年 9 月 19 日至 23 日，全国人大常委会调研组就居民委员会组织法修订和志愿服务立法开展专题调研。调研组听取了相关居民委员会和志愿服务有关工作情况的汇报，并征求立法的意见建议。对这一做法理解正确的是

①在立法工作中充分发扬了社会主义民主　　②为村民自治和志愿服务提供法律依据
③是加强开门立法和科学立法的内在要求　　④旨在增强全国人大常委会的立法权威

A. ①②　　B. ①③　　C. ②④　　D. ③④

19. 2021 年以来，文化和旅游部会同人力资源和社会保障部、国家乡村振兴局共同支持地方开展非遗助力乡村振兴工作。目前，已建设非遗工坊 2 500 余家，其中 1 400 余家位于脱贫地区，带动了当地群众就近就业、增收致富。材料表明

①非遗的传承以其经济价值实现为前提
②经济决定文化，经济发展是文化发展的基础
③优秀传统文化是发展经济的重要资源
④文化反作用于经济，先进文化促进经济发展

A. ①②　　B. ①④　　C. ②③　　D. ③④

20. 2022 年国庆假期，湖北当阳襄西革命烈士陵园迎来参观高峰。纪念碑前，国旗迎风飘扬，游客献上鲜花；烈士祠中，红色故事的讲解萦绕耳旁；陈列室里，革命文物静静地讲述着革命历史；场景复原区，再现彭德怀在当阳接受共产主义思想启蒙的故事……“这样的参观和学习非常有价值，让我更能感受到美好生活来之不易。”游客说道。以上述方式欢度国庆，有利于

①挖掘红色资源，繁荣发展节日文化市场
②传承革命文化，能够让红色精神历久弥新

③赓续红色血脉，为时代精神增添新内涵
④厚植家国情怀，践行社会主义核心价值观
A. ①③　　B. ①④　　C. ②③　　D. ②④

21. 创造减贫治理的中国样本、带领全球约五分之一人口集体迈入小康社会、在超大规模国家推进中国式现代化……每项世界性难题的破解，都有原创性思想理论的助力；走向伟大复兴的中国，呼唤具有主体性的学术体系。这启示我们
①在实践基础上推动理论创新
②经济社会发展越来越依赖于理论创新
③基于中国实践总结中国理论
④要实现客观与主观具体的历史的统一
A. ①③　　B. ①④　　C. ②③　　D. ②④

22. 2022 年 9 月 17 日，神舟十四号乘组顺利完成出舱活动，先后完成舱外助力手柄安装、载荷回路扩展泵组安装、舱外救援验证等任务，进一步检验了航天员与小机械臂协同工作的能力，验证了问天实验舱气闸舱和出舱活动相关支持设备的功能性能。任务的顺利完成证明来源：高三标答公众号
①通过科学实验可以检验人们对于太空认识的正确性
②实践中产生的新问题推进人们进行新的探索和研究
③实践的不断发展为人们提供了日益完备的认识工具
④人们要判断一个认识正确与否不能超出经验的范围
A. ①③　　B. ①④　　C. ②③　　D. ②④

23. 党的二十大提出：中国共产党领导人民打江山、守江山，守的是人民的心。治国有常，利民为本。必须坚持在发展中保障和改善民生，鼓励共同奋斗创造美好生活，不断实现人民对美好生活的向往。这要求
①坚持以人民为中心，更好地满足群众一切需求
②实现好、维护好和发展好最广大人民根本利益
③贯彻一切为了群众，一切依靠群众的群众观点
④把群众观点作为党制定路线方针政策的出发点
A. ①③　　B. ①④　　C. ②③　　D. ②④

24. 周武王克商后，西周文化在继承殷商文化的基础上，将自身固有文化融入中原文化，强调并要求诸侯国必须遵守这种统一的文化。这一举措
A. 意在巩固统一多民族的封建国家　　B. 旨在稳定西周王朝的统治
C. 沿用了殷商旧制以加强封建管理　　D. 体现了“大一统”制度建立

25.

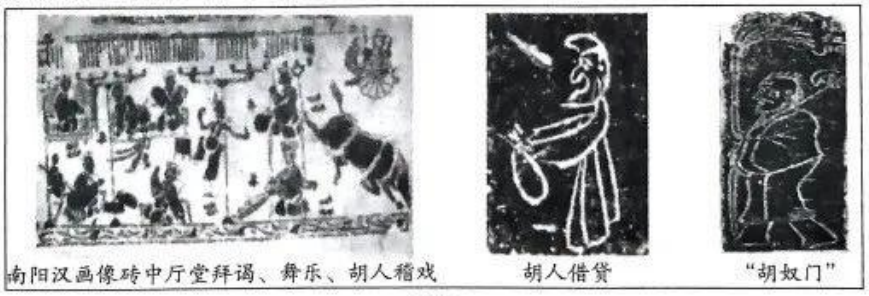

图 5 是河南南阳汉画像砖中大量胡人形象的一个缩影。这些胡人形象的出现反映了当时

南阳汉画像砖中厅堂拜谒、舞乐、胡人稽戏　　胡人借贷　　“胡奴门”

图 5

A. 西北少数民族和中原的文化交流　　B. 南阳成为汉王朝政治中心
C. 汉匈连年战争对经济的巨大影响　　D. 豪强地主操纵了地方政权


官方微信公众号：zizzsw　　咨询热线：010-5601 9830
官方网站：www.zizzs.com　　微信客服：zizzs2018

26.《梦溪笔谈》是一部涉及古代中国自然科学、工艺技术及社会历史现象的综合性笔记体著作，被英国科学家李约瑟评价为“中国科学史上的坐标”。下列被载入此书的是

A. 火药经印度传入阿拉伯　　B. 朱晦庵编写《楚辞集注》

C. 毕昇发明的活字印刷术　　D. 政府颁布推行《授时历》

27. 1523 年，明世宗在都察院请求派遣御史巡查盐政的奏疏上直接作出批答，结果以程序不合被六科给事中封还。这说明

A. 宦官专权导致监察失据　　B. 财政拮据困扰政府

C. 满洲崛起制约明朝政治　　D. 内阁票拟的制度化

28. 恭亲王奕䜣在签署《北京条约》后，上奏章要求统筹夷务全局，建议设立一个专门的衙门来处理外交事务、派八旗子弟学习外国语言、汇总内外商情与各国新闻纸按月层报总理衙门等，得到咸丰皇帝恩准。这体现了当时清廷

A. 愿意面对现实　　B. 开始全面学习西方

C. 发起洋务运动　　D. 接受了列强的建议

29. 1916 年 7 月，孙中山在上海的尚贤堂茶话会上说：“何以不曰中华共和国，而必曰中华民国？此民字之意义，为仆研究十余年之结果而得之者。……国民者，民国之天子也。”这反映出

A. 中华民国落实了人民主权学说　　B. 孙中山主权在民的思想

C. 护国运动得到上海各界的响应　　D. 三民主义理论与时俱进

30. 1937 年 7 月 15 日，中国共产党依据三民主义明确自己新的奋斗目标：“切实的迅速的准备与发动民族革命抗战，以收复失地和恢复领土主权之完整”，“召开国民大会，以制定宪法与规定救国方针”，“实现中国人民之幸福与愉快的生活”，并将此交付国民党。其旨在

A. 指导八路军配合国民党作战　　B. 领导全国民众团结御侮

C. 推动国共两党实现共同抗日　　D. 进一步发展毛泽东思想

31.

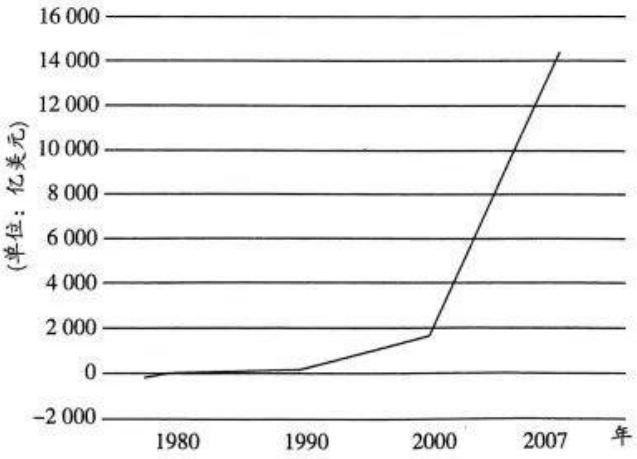

图 6　1980—2007 年中国外汇储备

图 6 反映出

A. 我国对外经济的发展壮大　　B. 中国受到国际金融危机严重冲击

C. 世界经济出现区域集团化　　D. 港澳的回归对经济发展影响深远

32. 1500—1600 年，欧洲众多政府普遍感到习惯性的财源已入不敷出，被迫寻找新的手段筹措收入。即使最寒酸的手工业者或在市场上出售几个鸡蛋的贫穷农民都感受到了

生存的压力。这源于当时欧洲

A. 商业革命　　B. 世界市场的拓展

C. 价格革命　　D. 新兴城市的崛起

33. 1777 年 10 月，美国人在纽约州东部的萨拉托加取得了巨大胜利。次年，法国与美国结盟，此后西班牙、荷兰也参与支持美国独立战争。导致三国援美的主要原因是

A. 殖民争霸与英国结仇　　B. 共同瓜分美洲大陆的需要

C. 美国斗争胜利的刺激　　D. 打击和削弱英国海外力量

34. 19 世纪美国小说家亨利·詹姆斯《一位女士的画像》中，描述伊莎贝尔与默尔太太就女性衣着发生争执：默尔太太强调女人是靠衣装打扮的，衣着 = 自我，自我 = 衣着；伊莎贝尔认为“我的衣服可以表现我的裁缝，但并不表现我”。这种文学创作方法属于

A. 古典主义　　B. 浪漫主义

C. 现代主义　　D. 现实主义

35. 赫鲁晓夫上台后，以农业改革为突破口，强调经济杠杆与物质刺激作用，大规模扩大企业和地方的生产经营自主权。这些举措使苏联

A. 经济迅速融入全球化潮流　　B. 僵化的计划经济体制受到了冲击

C. 顺应了政治多极化的趋势　　D. 成为能与美国相匹敌的超级大国

**二、非选择题：本题包括必考题和选考题两部分。第 36 ~ 42 题为必考题，每个试题考生都必须作答。第43 ~ 47 题为选考题，考生根据要求作答。**

**(一)必考题：共 135 分。**

36.

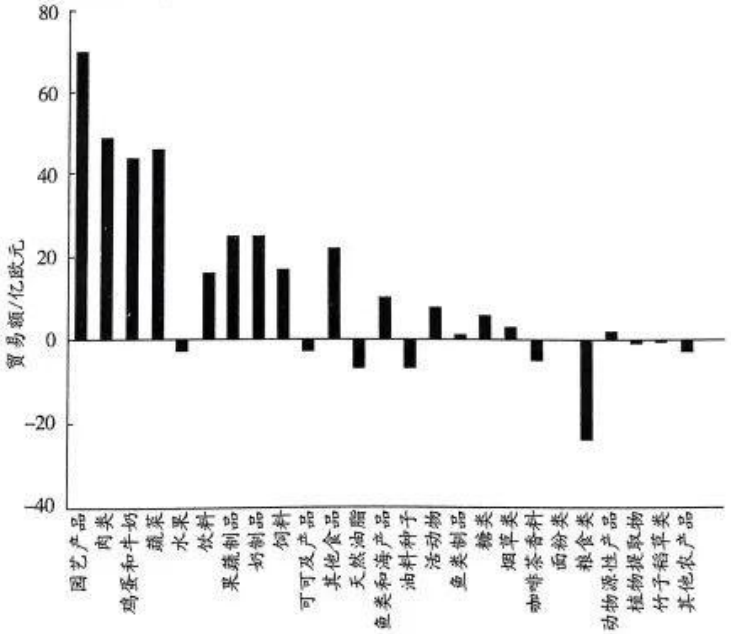

图 7

(1)指出荷兰农产品进出口贸易的特点。(6分)

阅读图文材料，完成下列要求。(22 分)

荷兰(51°N ~ 53.5°N，3°E ~ 7°E)地处西欧，地势低洼，耕地很少，约为 1 500 万亩。荷兰农业以高附加值的农副产品生产与加工出口为主导方向，而谷物粮食、饲料等严重依赖进口，粮食自给率仅25%左右。多年来，荷兰农业在高科技、政府政策保障和资金支持下，严格遵循“低进高出”的基本原则，放弃粮食生产等低附加值农业，坚持重点发展蔬菜花卉种植业、乳肉畜牧业、农产品加工业、种子种畜培育产业。图 7 示意多年来荷兰农产品进出口贸易情况。

(2)分析荷兰谷物粮食严重依赖进口的主要原因。(6分)

(3)说明多年来荷兰坚持重点发展花卉和蔬菜种植业的益处。(4分)

(4)简述荷兰农业发展模式给我国农业发展带来的启示。(6分)

37.

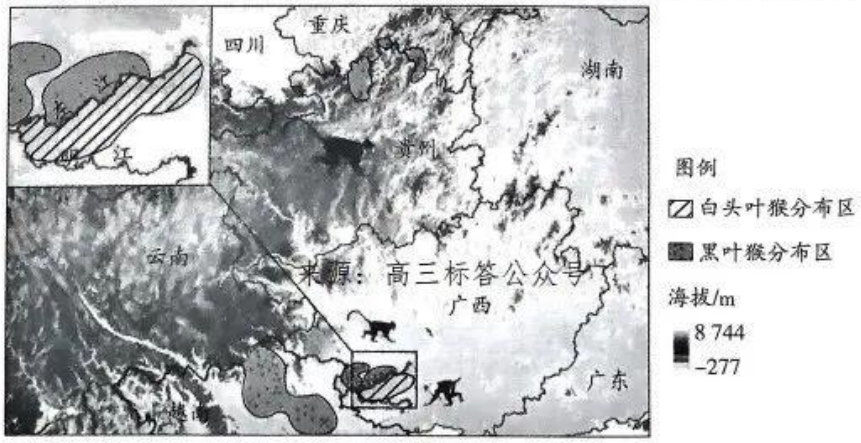

阅读图文材料,完成下列要求。(24分)

弄岗国家级自然保护区(以下简称弄岗保护区)地处广西西南部,区内保存着世界上少有的面积较大、生态系统最为完整的典型北热带喀斯特季节性雨林。区内地貌主要为碳酸盐岩发育的峰丛洼地和峰丛谷地,基岩裸露,地形复杂而破碎,最高海拔约700米。该保护区物种丰富,其中最典型的是分别分布在左江两岸的白头叶猴和黑叶猴,二者同根同源,现在只能隔江相望。随着旅游开发,白头叶猴、黑叶猴、望天树和金丝李等珍稀野生动植物面临潜在威胁,图8示意白头叶猴与黑叶猴的分布范围。

来源：高三标答公众号

图8

(1)简述弄岗保护区气候类型的成因。(4分)

(2)指出洼地和山坡之间雨季容易出现干旱的部位,并说明原因。(4分)

(3)从地质作用角度,分析左江两岸白头叶猴和黑叶猴只能隔江相望的原因。(8分)

(4)请为弄岗保护区生态与经济可持续发展提出合理的建议。(8分)

38. 阅读材料,完成下列要求。(14分)

当今世界正经历百年未有之大变局,新一轮科技革命和产业变革深入发展,引发质量理念、机制、实践的深刻变革。质量作为繁荣国际贸易、促进产业发展、增进民生福祉的关键要素,越来越成为经济、贸易、科技、文化等领域的焦点。当前,我国质量水平的提高仍然滞后于经济社会发展,质量发展基础还不够坚实。

2023年2月,中共中央、国务院印发《质量强国建设纲要》,明确提出着力提升产品、工程、服务质量,并对增加优质服务供给作出一系列部署,主要包括促进生活服务品质升级、提高生产服务专业化水平、提升公共服务质量效率三方面的诸多举措。促进餐饮、家政等生活服务品质升级,开展农技推广、生产托管、代耕代种等专业服务,提升卫生、文化等公共设施服务质量……未来,这些与百姓生活密切相关的服务都将进一步提升质量。

结合材料,分析我国统筹推进质量强国建设的经济动因。

39. 阅读材料，完成下列要求。（12 分）

近期，G20 峰会无疑成为了世界的焦点，而在此次峰会中，中国格外引人注目，亮眼于 G20 峰会，甚至成为了一道亮丽风景线。

据消息指出，中国领导人在 G20 峰会上发表了重要讲话，提出 G20 各国要推动更加包容、更加普惠、更有韧性的全球发展，并再次阐述了全球发展倡议和全球安全倡议，而这也是破解当今时代难题系统性的“中国方案”，受到了各国的赞扬与欢迎。

消息还指出，从此次 G20 峰会上，可以感受到的是，国际社会从没有像今天这样重视中国的声音，而中国也正以负责任的大国形象，前所未有地走近国际舞台中央，这也是多极化趋势和世界形势所需要的，而中国也敢于担当。

结合材料并运用“当代国际社会”的知识，谈谈你对“国际社会从没有像今天这样重视中国的声音”的理解。

40. 阅读材料，完成下列要求。（26 分）

党的二十大报告指出：只有把马克思主义基本原理同中国具体实际相结合、同中华优秀传统文化相结合，才能正确回答时代和实践提出的重大问题，才能始终保持马克思主义的蓬勃生机和旺盛活力。

**★马克思主义基本原理同中国具体实际相结合**

新民主主义革命初期，我们党一度简单套用马克思列宁主义关于无产阶级革命的一般原理和照搬俄国十月革命城市武装起义的经验，使中国革命“吃了大亏”；毛泽东第一次明确提出了马克思主义与中国实际相结合的任务，开辟了正确革命道路；改革开放以来，基于历史经验和现实需要，我们党开创、坚持、捍卫、发展中国特色社会主义；党的十八大以来，面对严峻复杂的国际形势和接踵而至的巨大风险挑战，习近平总书记明确提出要更好把坚持马克思主义和发展马克思主义统一起来，坚持用马克思主义之“矢”去射新时代中国之“的”。

我们坚持以马克思主义为指导，是要运用其科学的世界观和方法论解决中国的问题，而不是要背诵和重复其具体结论和词句，更不能把马克思主义当成一成不变的教条。

**★马克思主义基本原理同中华优秀传统文化相结合**

中华优秀传统文化是中华文明的智慧结晶。中华文明历来崇尚天人合一、道法自然，追求人与自然和谐共生，与马克思主义强调的人与自然和谐相处有异曲同工之妙；和而不同、和谐相处的社会观，与马克思主义关于对立统一规律的理论阐发以及关于社会关系高度和谐的未来设想有诸多契合点。但关于“天人合一”也存在“天人感应”“天人相通”等多种解读，将“天人合一”解读为人与自然和谐相处，更容易让人接受。我们要把马克思主义思想精髓同中华优秀传统文化精华贯通起来、同人民群众日用而不觉的共同价值观念融通起来，让马克思主义在中国牢牢扎根。

(1)结合材料,运用"矛盾的普遍性与特殊性"知识,说明我们应如何将马克思主义基本原理同中国具体实际结合起来。(10分)

(2)有人认为,把马克思主义基本原理同中华优秀传统文化相加就是推进马克思主义中国化。结合材料并运用《文化生活》的知识加以评析。(10分)

(3)坚持"两个结合"绝不是一件容易的事情,需要我们做好哪些工作?(6分,三条即可)

41. 阅读材料,完成下列要求。(25分)

**材料一** 韩非(约前280—前233年),在对诸子百家学说和法家各派学说进行总结批判、吸收综合的基础上,提出了法、术、势三结合的一整套适应大一统帝国统治学说。他说:"法不阿贵,绳不挠曲。法之所加,智者不能辞,勇者弗敢争。刑过不避大臣,赏善不遗匹夫。"又说:"重刑少赏,上爱民,民必赏","事因于世而备适于事","世异则事异,事异则备变。"

来源:高三标答公众号——摘编自李太斌《论韩非的法制思想》

**材料二** 亚里士多德(前384—前322年)认为:"人们认为政府要是不由最好的公民负责而由较贫穷的阶级作主,那就不会导致法制;相反地,如果既是贤良为政,那就不会乱法。我们应该注意到邦国虽有良法,要是人民不能全部遵循,仍然不能实现法治。法治应包含两重意义:已成立的法律获得普遍的服从,而大家所服从的又应该本身是制定得良好的法律。人民可以服从良法也可以服从恶法。就服从良法而言,还得分为两类:或乐于服从最好而有可能订立的法律,或宁愿服从绝对良好的法律。"

——摘编自何素华《论亚里士多德的法制观》

(1)根据材料一、二并结合所学知识,指出韩非和亚里士多德法制观的异同。(10分)

(2)根据材料一、二并结合所学知识,简析韩非和亚里士多德不同法制观形成的原因。(12分)

(3)根据材料一、二并结合所学知识,说明韩非和亚里士多德法制观的共同历史价值。(3分)

42. 阅读材料,完成下列要求。(12分)

**材料** 美国学者西里尔·E·布莱克在比较研究日本和俄国的工业化现代化经验后指出:在迅速实现现代化建设的种种必要条件中,一个重要条件就是在中央、中层和地方各级要有强有力的政府。

——摘编自韦定广《中国现代化的特殊性及其道路选择》

根据材料,结合19世纪以来的中国历史,展开论述。(要求:观点明确,史论结合,论证充分,表述清晰。)

**(二)选考题:共25分。请考生从2道地理选考题、3道历史选考题中每科任选一题作答。如果多做,则每科按所做的第一题计分。**

43. [**地理**——选修3:旅游地理](10分)

旅游饭店是以旅游接待设施为依托,通过向旅游者及所在社区提供住宿、餐饮、娱乐等综合服务来实现经济效益和社会效益的企业。近年来,随着我国旅游业的快速发展,许多旅游景区内建设了各式各样的旅游饭店,在一定程度上满足了旅游者的需要。

评价旅游景区内建设旅游饭店的利弊。

44. [**地理——选修6:环境保护**](10分)

铁路运输是我国当前运输效率最高的陆地运输方式,其产生的噪声包括鸣笛噪声、运行噪声及铁轨噪声等,不同类型的列车可能会造成音量不同的噪声,而当传播环境良好时,这些噪声又往往会传播到相当远的距离,从而对人们的正常生活与自然环境造成半永久性的损害。

简述我国铁路运输噪声对铁路周边地区产生的不利影响及防范措施。

45.［历史——选修1:历史上重大改革回眸］(15分)

材料　　表1　戊戌变法期间(部分)新办普通中小学的课程要览

| 学堂名称 | 创办年份 | 主要办理人 | 课程与教学内容 |
|---|---|---|---|
| 湖南时务学堂 | 1897年 | 梁启超、谭嗣同等 | |
| 北京通艺学堂 | 1897年 | 张元济、严复等 | 来源：高三标答公众号 |
| 安徽二等学堂 | 1897年 | 邓华熙 | 华文—书法、朱子小学、史鉴、舆地、策论等；西学—外国语言文字、翻译、各国史鉴、格致、测量等 |
| 天津育才馆 | 1897年 | 王文韶 | 分课中西经史微论、天文、地理、格致、图算等 |
| 嘉定淞娄育才馆 | 1897年 | 冯诚求等 | 英文、算学、论说词章，后增设声、光、化、电、医、矿等 |
| 清江中西学堂 | 1897年 | 崧蕃 | 算学、格致、英法语言文字 |
| 上海经正女学 | 1897年 | 经元善 | 中文、识字、文法、读书、西文、算学、医学、法学选一门 |
| 广州时敏学堂 | 1898年 | 陈芝昌等 | 修身、国文、地理、宗教、政治、格致、算学、英文、日文、体操、图画等 |
| 无锡三等公学 | 1898年 | 俞复等 | 以自编《蒙学读本》七册为教材，寓地理、历史、物理等知识于国文之中 |
| 无锡梁溪学堂 | 1898年 | 杨模 | 历史、地理、修身、算术、英文、日文 |
| 湖北中西通艺学堂 | 1898年 | 顾万 | 英法语言文字、经义、舆地掌故、艺文、算数、图绘 |
| 天津严氏家塾 | 1898年 | 严修 | 英、算诸科 |

——摘编自郭海洋《戊戌变法与中国近代科学教育的发展》

(1)根据材料并结合所学知识，概括与明清时期相比，戊戌变法期间普通中小学教育的特点。(7分)

(2)根据材料并结合所学知识，说明戊戌变法期间普通中小学教育发展的影响。(8分)

46.［历史——选修3:20世纪战争与和平］(15分)

材料　第二次世界大战的东方战场包括两个战场：一个是中国战场，一个是太平洋战场。为了同美国等列强争夺中国，日本军国主义势力上台后先后制造了“九一八”“一·二八”等事件，最终发动“七七事变”，第二次世界大战的中国战场形成了。与此




官方微信公众号：zizzsw　咨询热线：010-5601 9830
官方网站：www.zizzs.com　微信客服：zizzs2018

同时，美国向西太平洋地区的全面推进使日本人如芒在背，于是有了珍珠港事件。1942 年《联合国家宣言》、1943 年的开罗会议及后来的《波茨坦公报》等把中国推上了国际舞台。1945 年以后，太平洋成了美国的势力范围。美国出于霸权的目的，停止了对日本军国主义进行清算，不再消灭财阀，转而支持右翼，最终拉日本结盟。

——摘编自钱乘旦《世界大格局中的二战东方战场》

(1)根据材料，概括二战东方战场的形成过程。(7 分)

(2)根据材料并结合所学知识，从世界格局变动的角度分析二战东方战场对世界的影响。(8 分)

47.[历史——选修 4：中外历史人物评说](15 分)

材料　唐玄宗天宝年间，土地兼并严重，租庸调制有名无实，国家财政日趋拮据。刘晏执掌财权之后，将南粮北运由陆路运输改为水运，创立分段运输的方法，缓解了关中的粮食危机。针对被无偿摊派的船工，“给付工钱替徭役”激发了被雇佣民工的积极性。精简盐务机构，取消各地盐税关卡，使盐商能够自由贸易，“官获其利而民不乏盐”。因为“理财以爱民为先”，他采取“丰则贵籴，歉则贱粜，或以谷易杂货供官用，及于丰处卖之”的宏观调控方法，并鼓励“耕耘纺织，常岁平敛之，荒年则敛之”，这不仅扭转了国家的财政危机、增强了国力，还使人民生活得以安定和改善。

——摘编自李超《大唐理财家刘晏》

(1)根据材料，概括刘晏的理财措施。(7 分)

(2)根据材料并结合所学知识，简评刘晏的理财行为。(8 分)

# 关于我们

自主选拔在线是致力于提供新高考生涯规划、强基计划、综合评价、三位一体、学科竞赛等政策资讯的升学服务平台。总部坐落于北京，旗下拥有网站（**网址：www.zizzs.com**）和微信公众平台等媒体矩阵，用户群体涵盖全国90%以上的重点中学师生及家长，在全国新高考、自主选拔领域首屈一指。

如需第一时间获取相关资讯及备考指南，请关注**自主选拔在线**官方微信号：**zizzsw**。

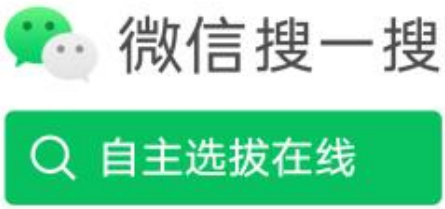